0:30

Какого кружка не хватает в голубом прямоугольнике?

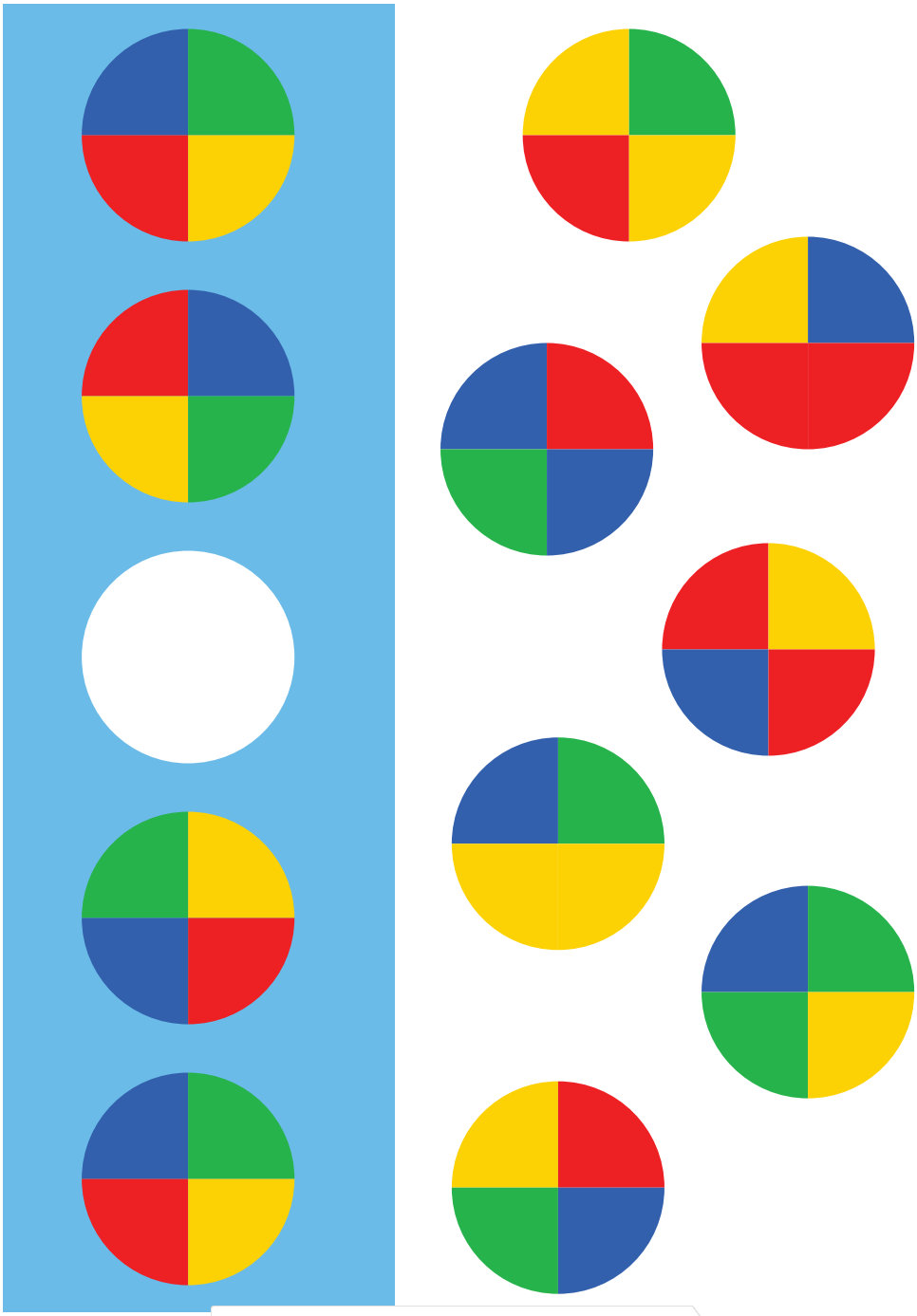

Почитать описание, рецензии и купить на сайте МИФа

0:30

Какой из приведённых видов сверху соответствует этой фигуре?

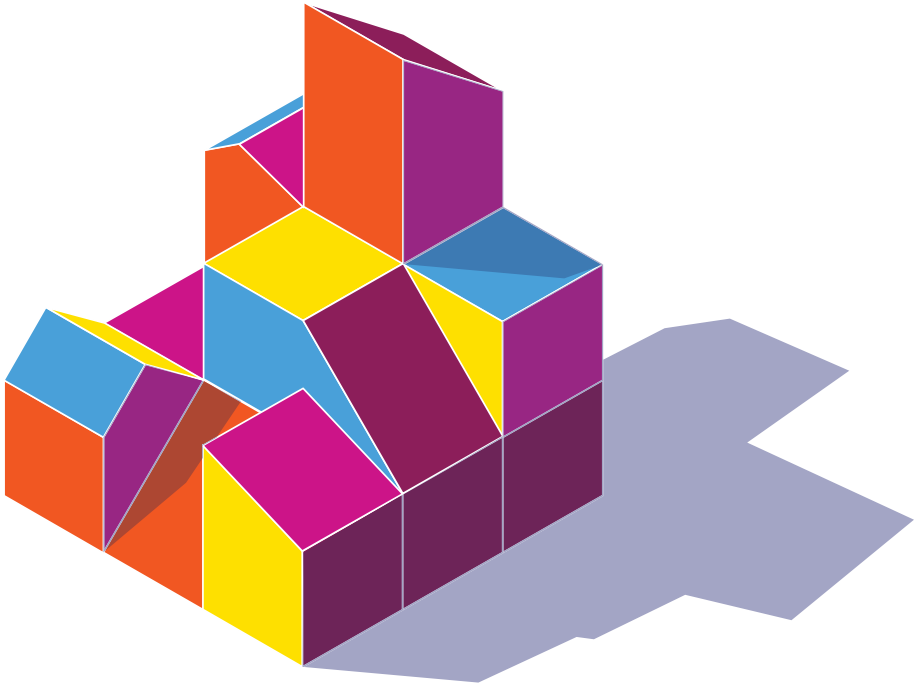

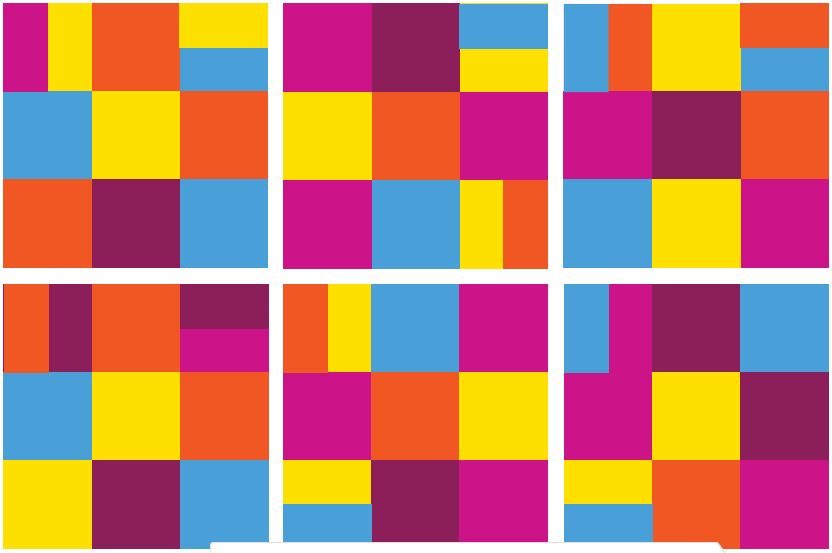

Почитать описание, рецензии и купить на сайте МИФа

1:05

Определи вид сверху для каждой из этих трёхмерных фигур.

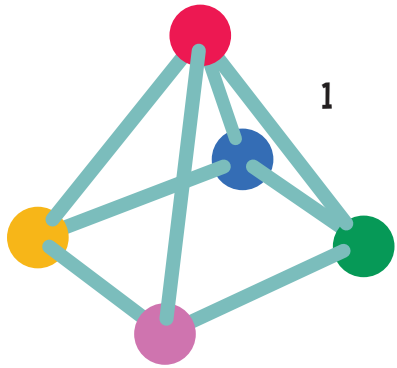

1

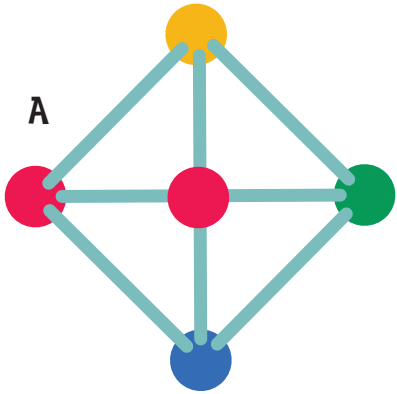

А

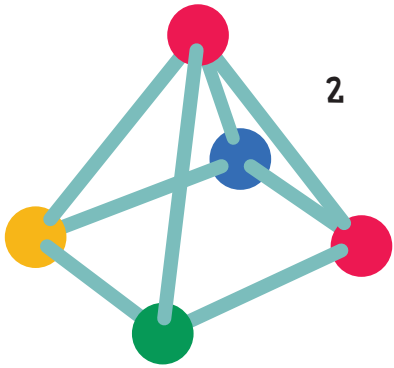

2

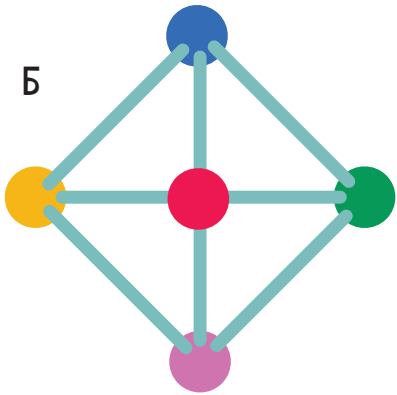

Б

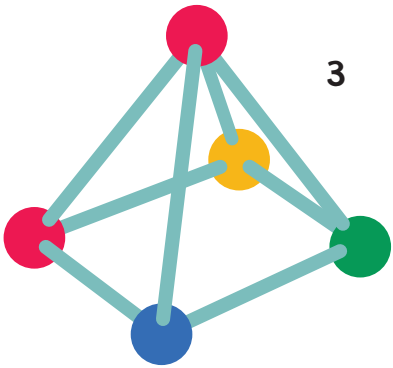

3

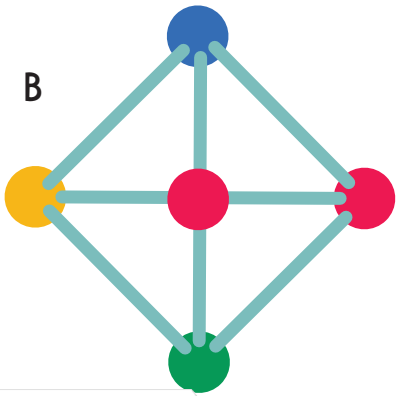

В

Почитать описание, рецензии и купить на сайте МИФа

1:05

Сколько желудей соберёт каждая белка?

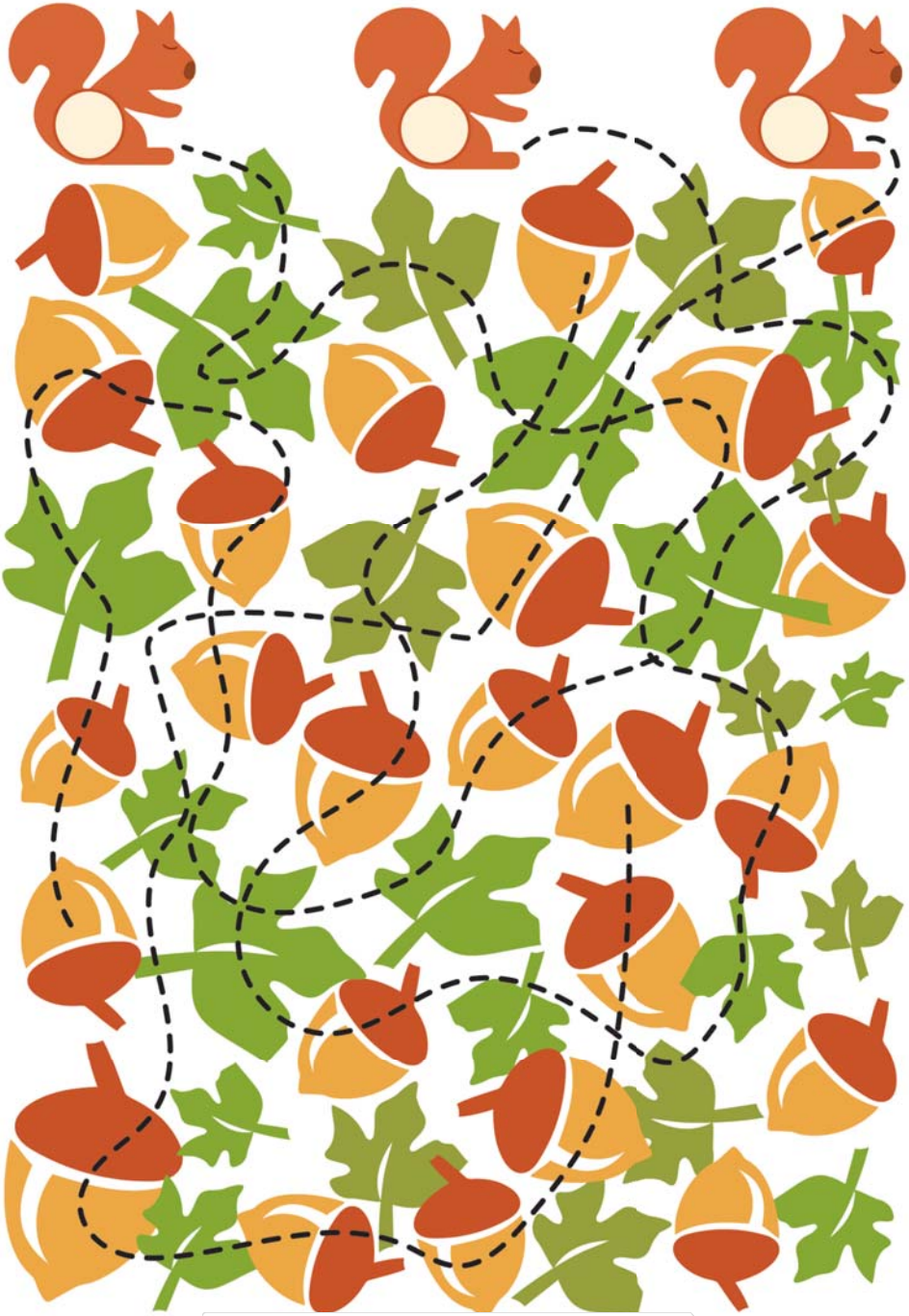

Почитать описание, рецензии и купить на сайте МИФа

4:20

Кто здесь лишний?

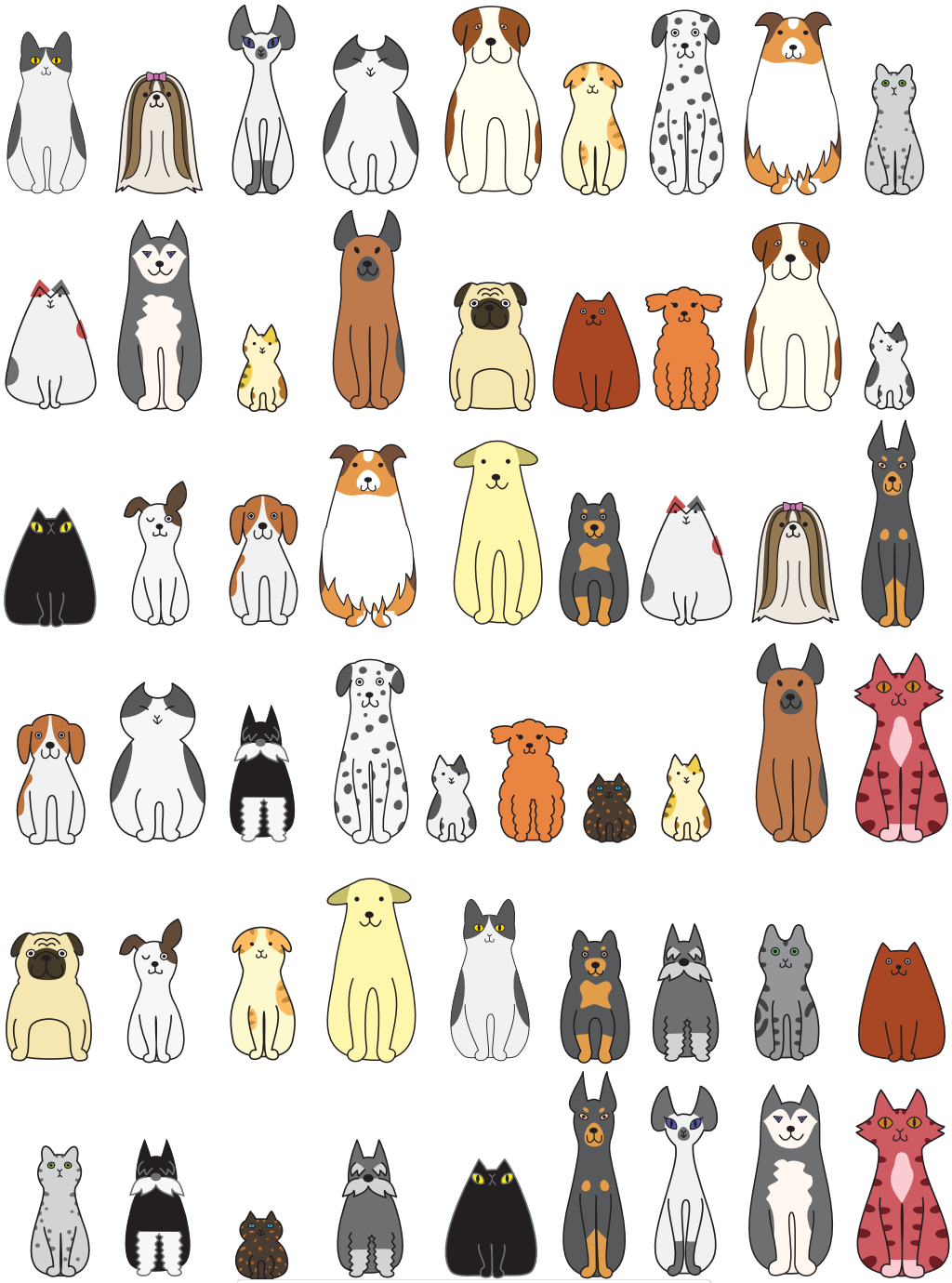

Почитать описание, рецензии и купить на сайте МИФа

5:00

Какая фигура самая тяжёлая, если кубики весят по-разному?

Зелёный: 5 кг Синий: 3 кг
Оранжевый: 3 кг Жёлтый: 1 кг

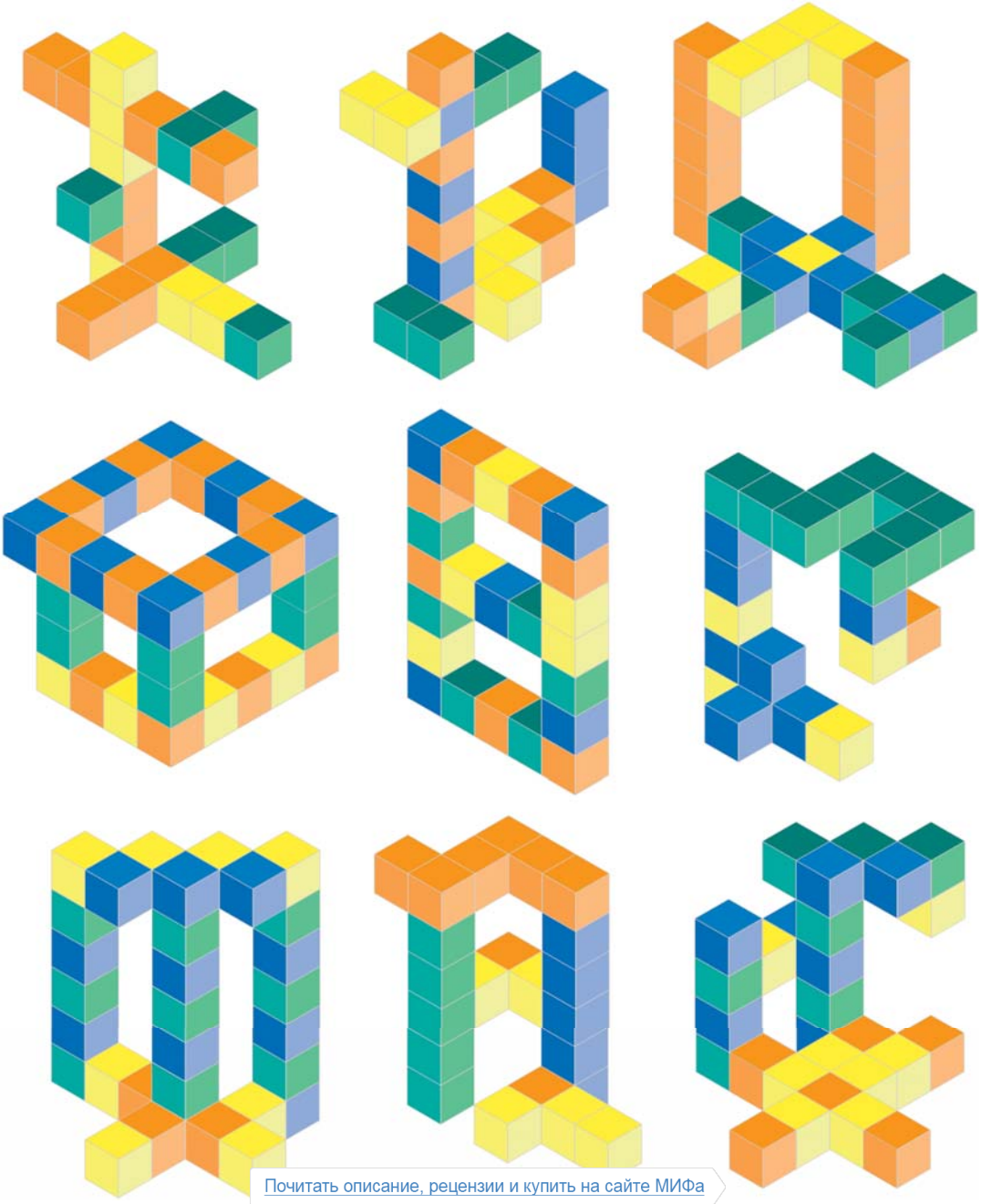

Почитать описание, рецензии и купить на сайте МИФа

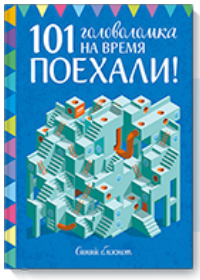

Почитать описание, рецензии
и купить на сайте

Лучшие цитаты из книг, бесплатные главы и новинки:

Mifbooks Mifbooks Mifbooks

издательство
МАНН, ИВАНОВ И ФЕРБЕР
Максимально полезные книги